Halka içindeki satranç taşından başlayarak, gidilen yolu tekrar etmeden ve çapraz gitmeden alttaki sayıya ulaşan yolu bulunuz.

♟ = 1 puan ♗ = 3 puan ♞ = 3 puan ♜ = 5 puan

♜	♟	♜ ♟	♗
♟	♜	♜	♟
♜	♟ ♟	♜ ♞	♜ ♟
♜ ♞	♜	♗ ♟	♗

32

www.ezberbozan.net